



じ かん 時こくと 時間

と けい み こと 時計を見て 答えましょう 2 (2)

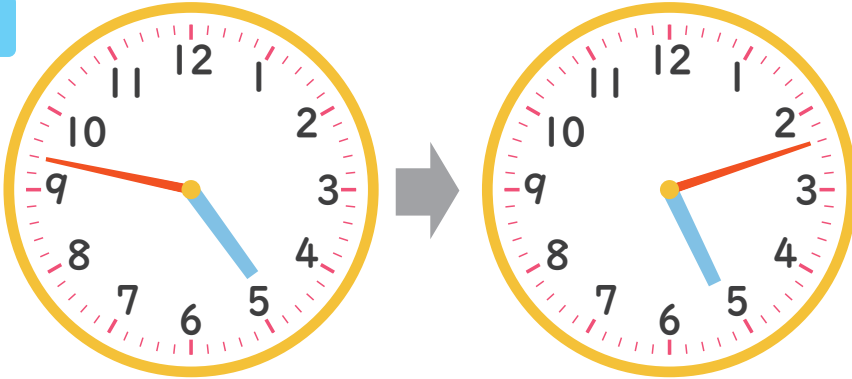
ねん 年

くみ 組

なまえ 名前


つぎの 時間は 何分ですか。

1




こた 答え 25分

2




こた 答え 18分

3



こた 答え 49分

4



こた 答え 56分